図形模写問題②

月　　日　　曜日

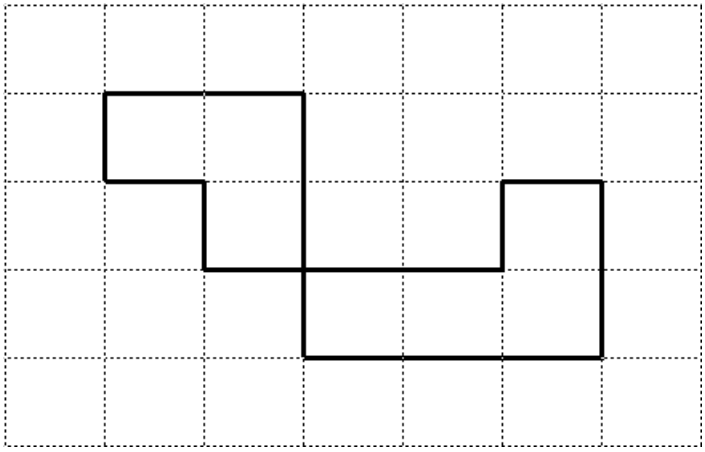

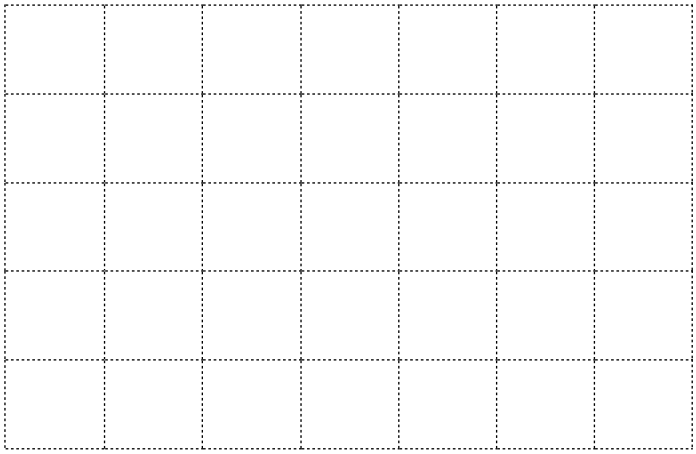

左の絵を見て右に書き写しましょう。

※マス目の数がずれないように気を付けよう！

書いた図形の中のマス目は何個分ありますか？　＿＿＿＿＿個

②

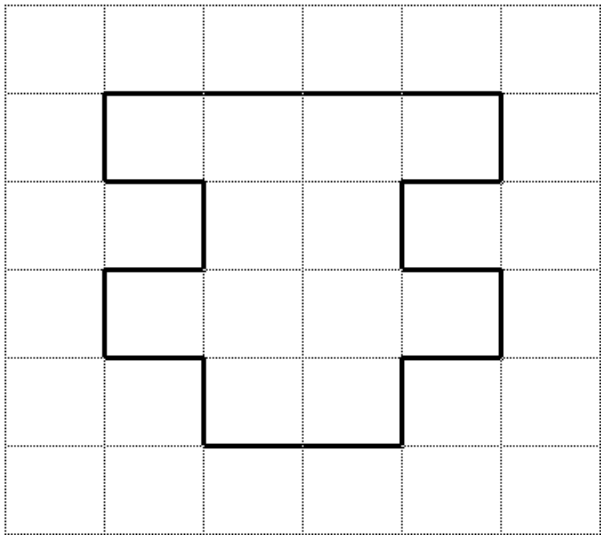

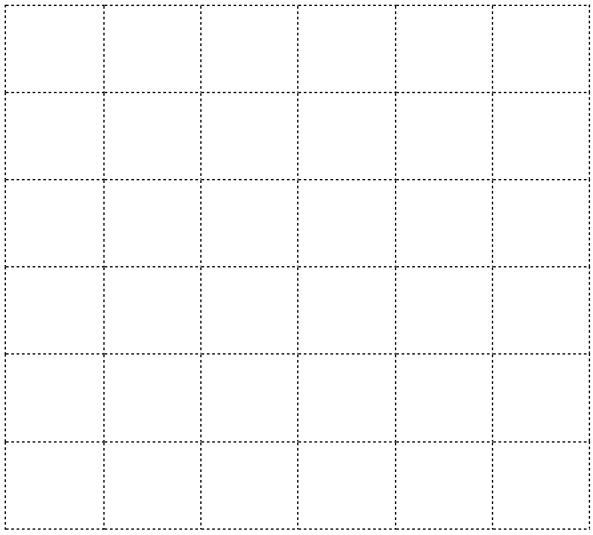

左の絵を見て右に書き写しましょう。

書いた図形の中のマス目は何個分ありますか？　＿＿＿＿＿個